Math Musique

Un EPI phénomène

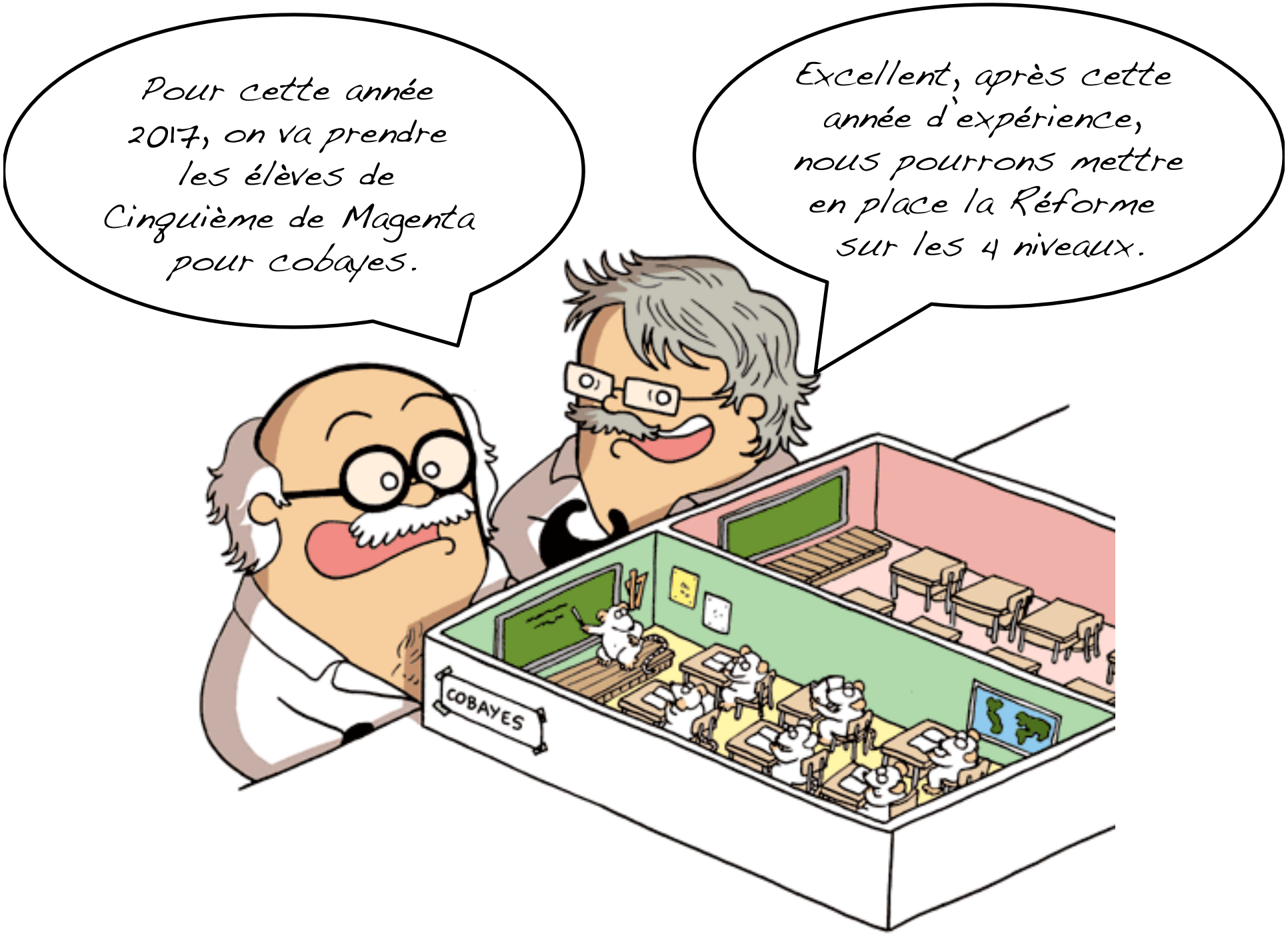
Pour cette année 2017, on va prendre les élèves de Cinquième de Magenta pour cobayes.
Excellent, après cette année d'expérience, nous pourrons mettre en place la Réforme sur les 4 niveaux.
COBAYES

Fin 2016

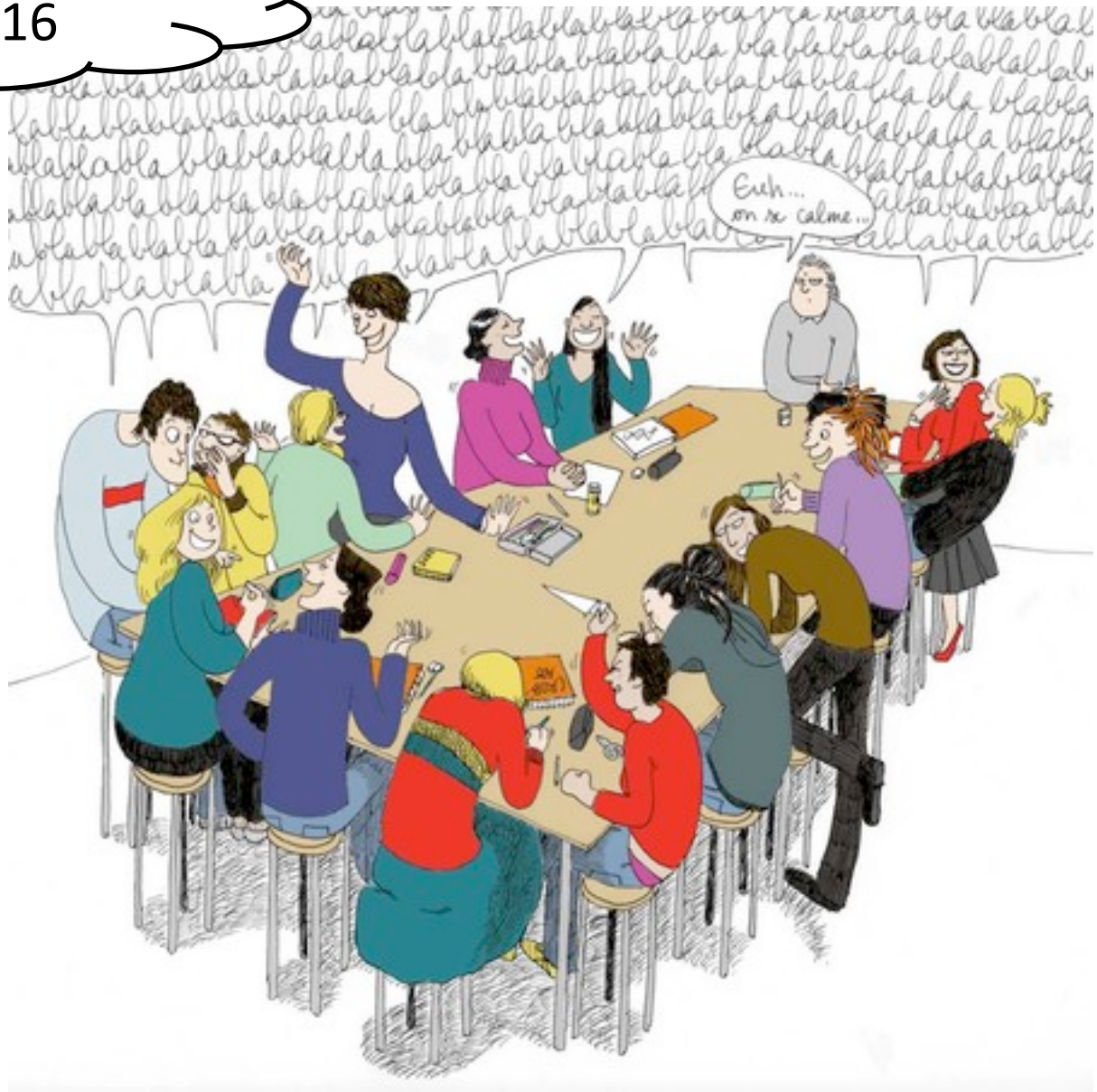

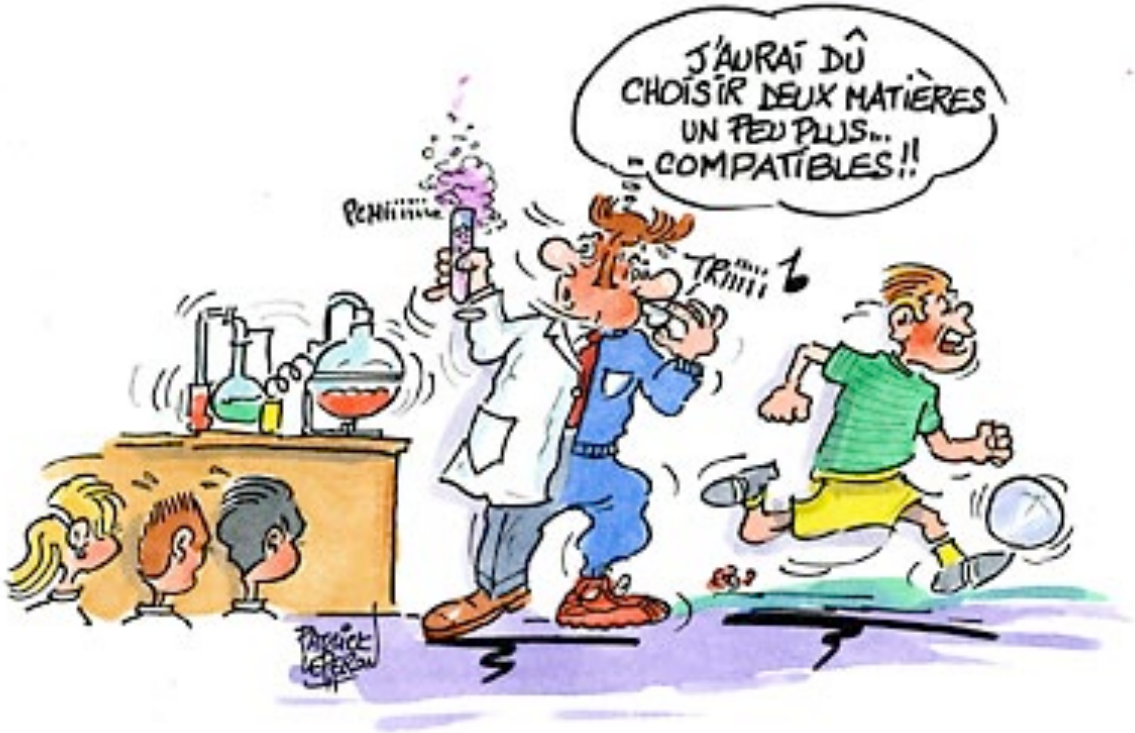
J'AURAI DÛ CHOISIR DEUX MATIÈRES UN PEU PLUS... ...COMPATIBLES !!
PENIII

Objectif: construire la gamme de Pythagore avec un monocorde

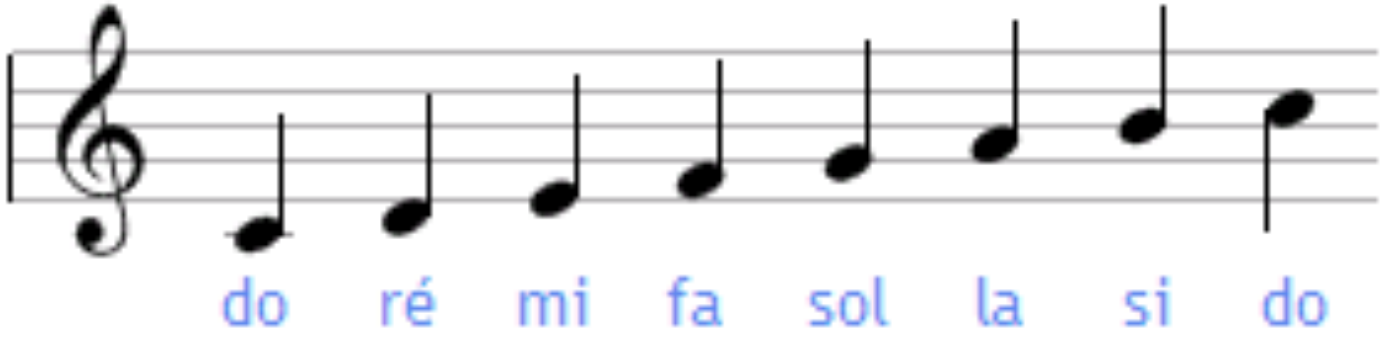

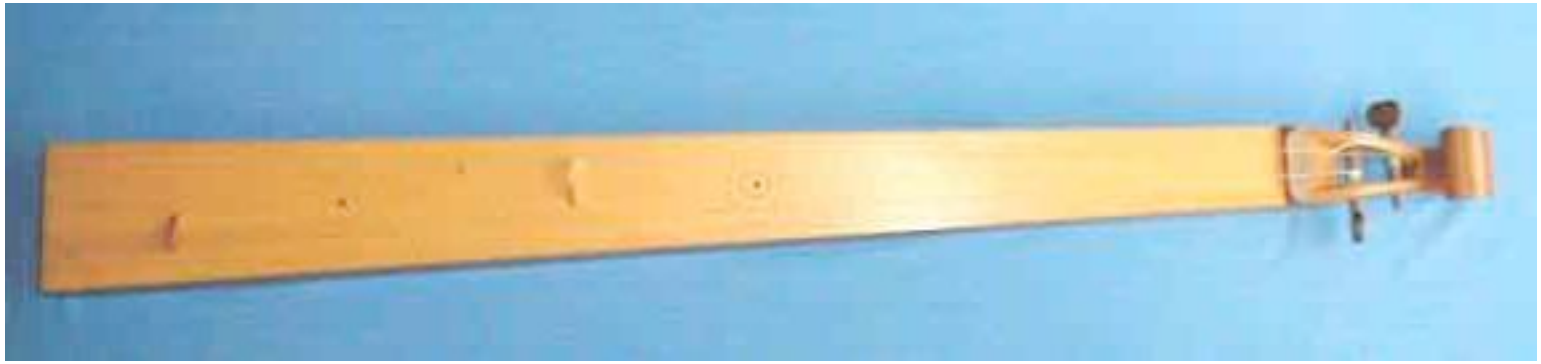

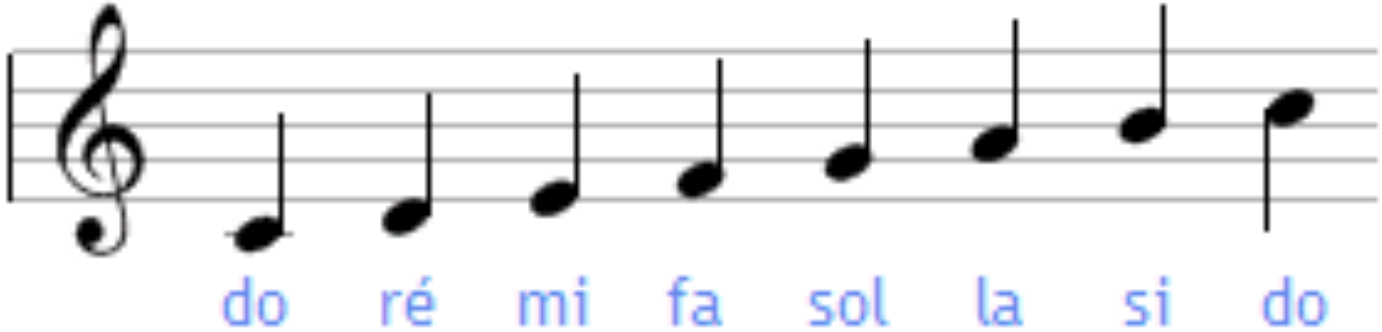

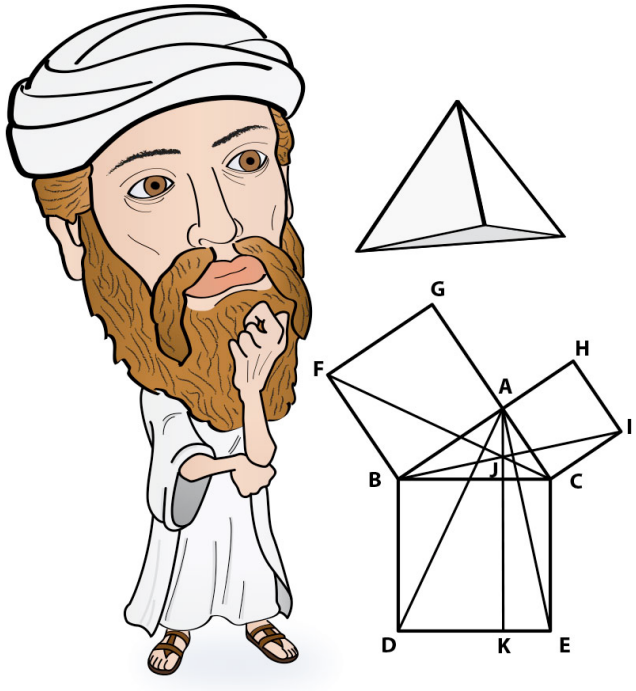

Longueur de corde et fréquence du son sont inversement proportionnelles.

La petite histoire

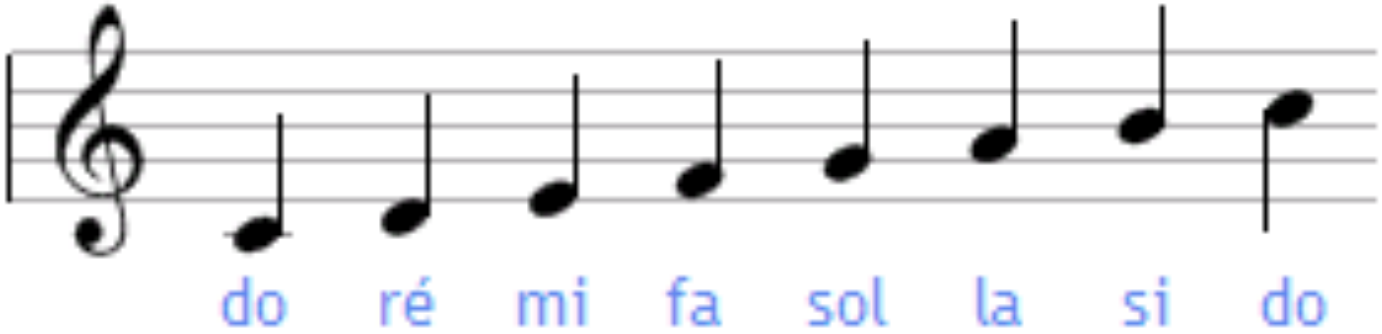

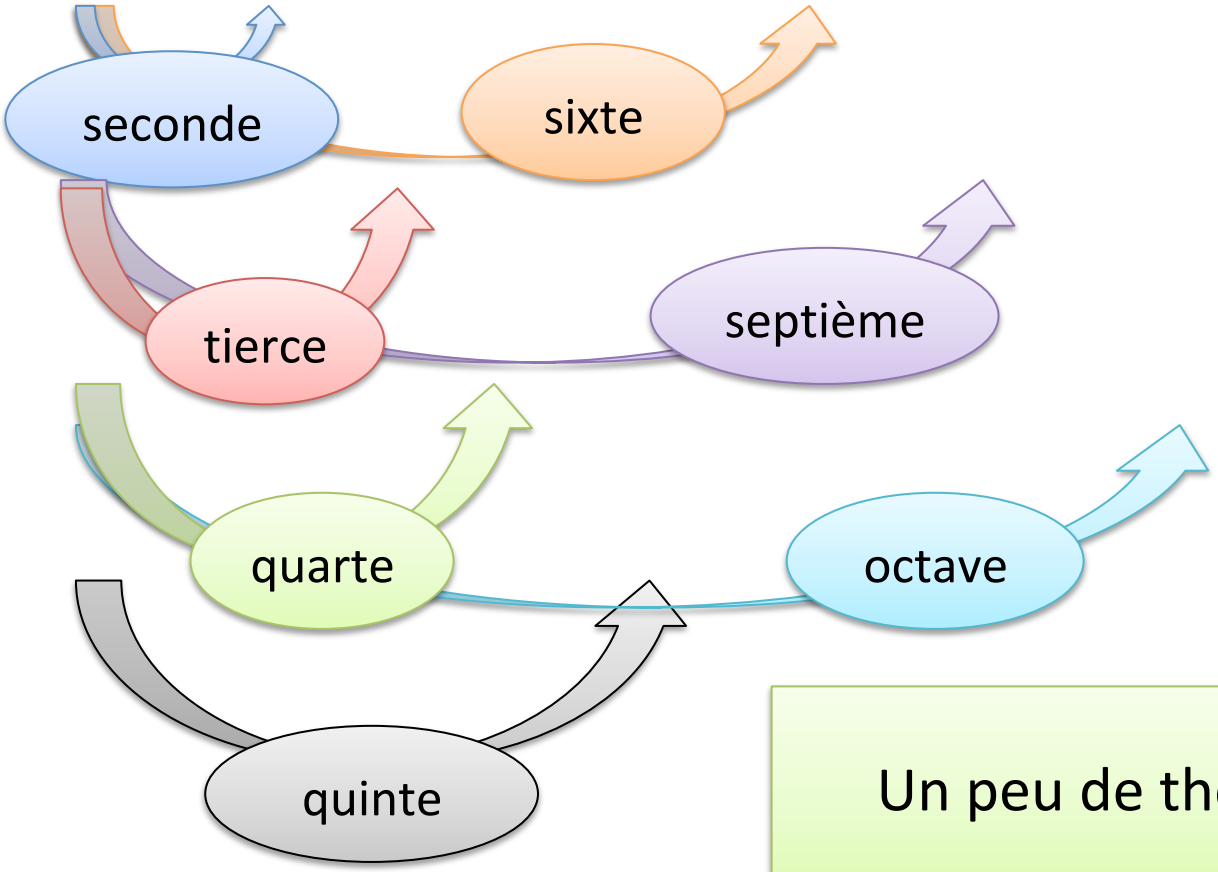

Un peu de théorie

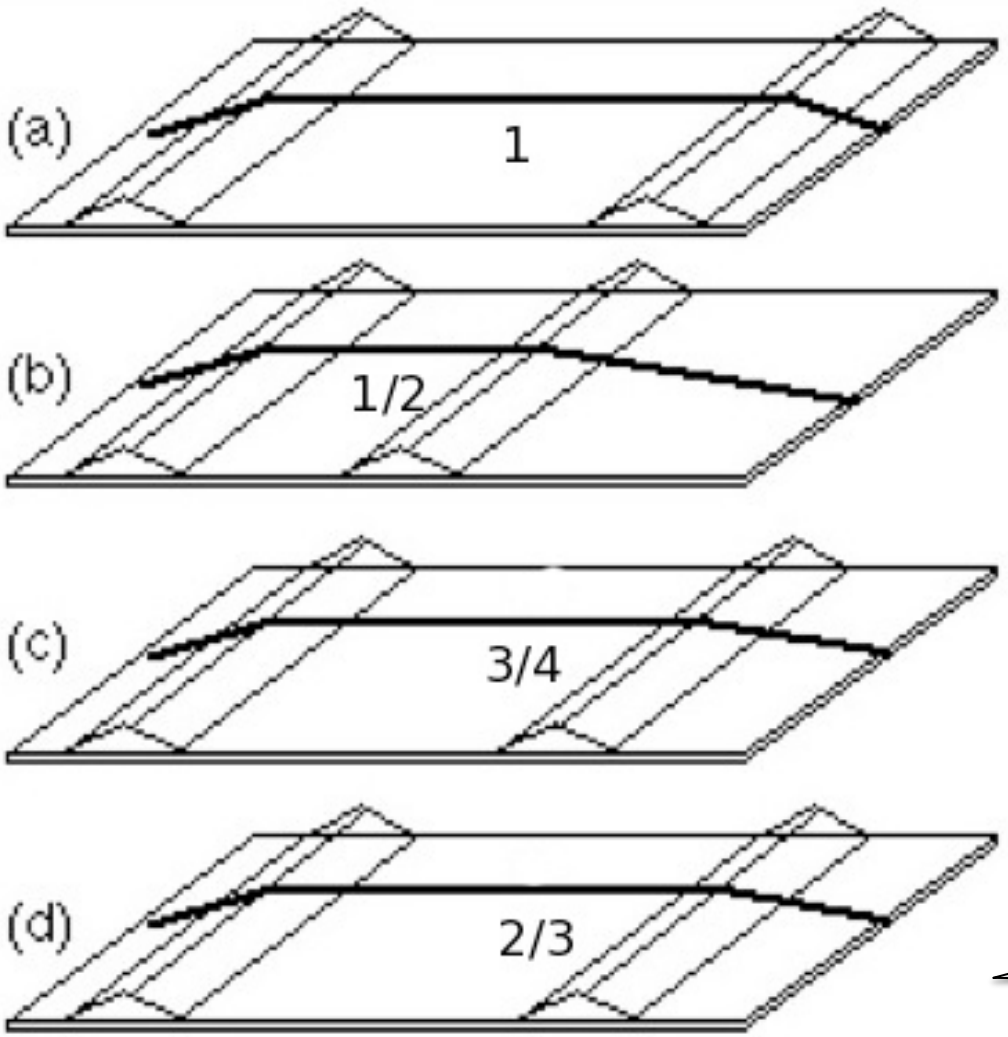

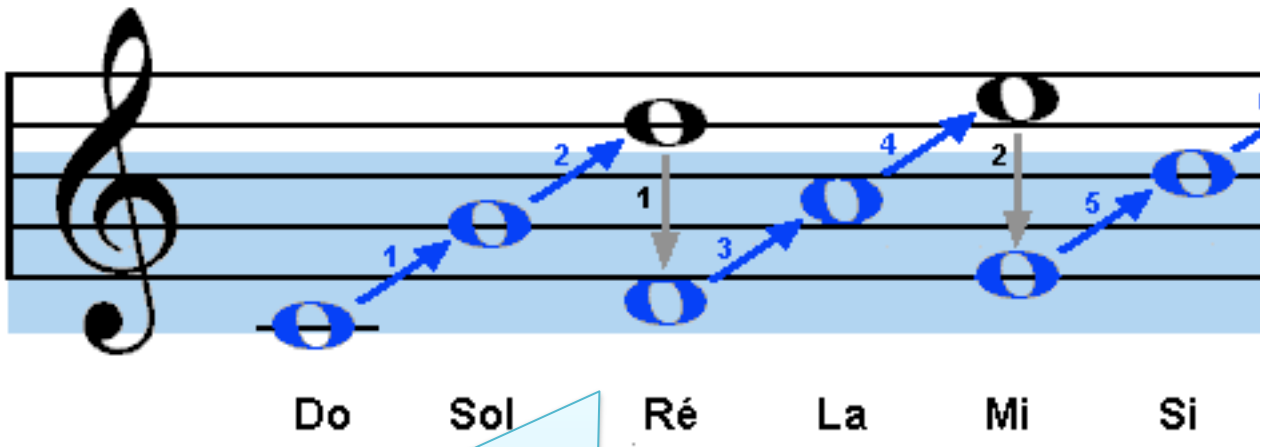

Do grave
Longueur x1

Do aigüe:
Octave
Longueur x1/2

Fa: quarte
Longueur x3/4

Sol: la quinte
Longueur x2/3

La quinte de la quinte s'obtient à partir du sol et donne ré.

La longueur de la corde est: $\frac{2}{3} \times \frac{2}{3} = \frac{4}{9}$

On multiplie par deux pour rester entre les deux dos (dans l'intervalle $\left[\frac{1}{2};1\right]$) $\frac{4}{9} \times 2 = \frac{8}{9}$

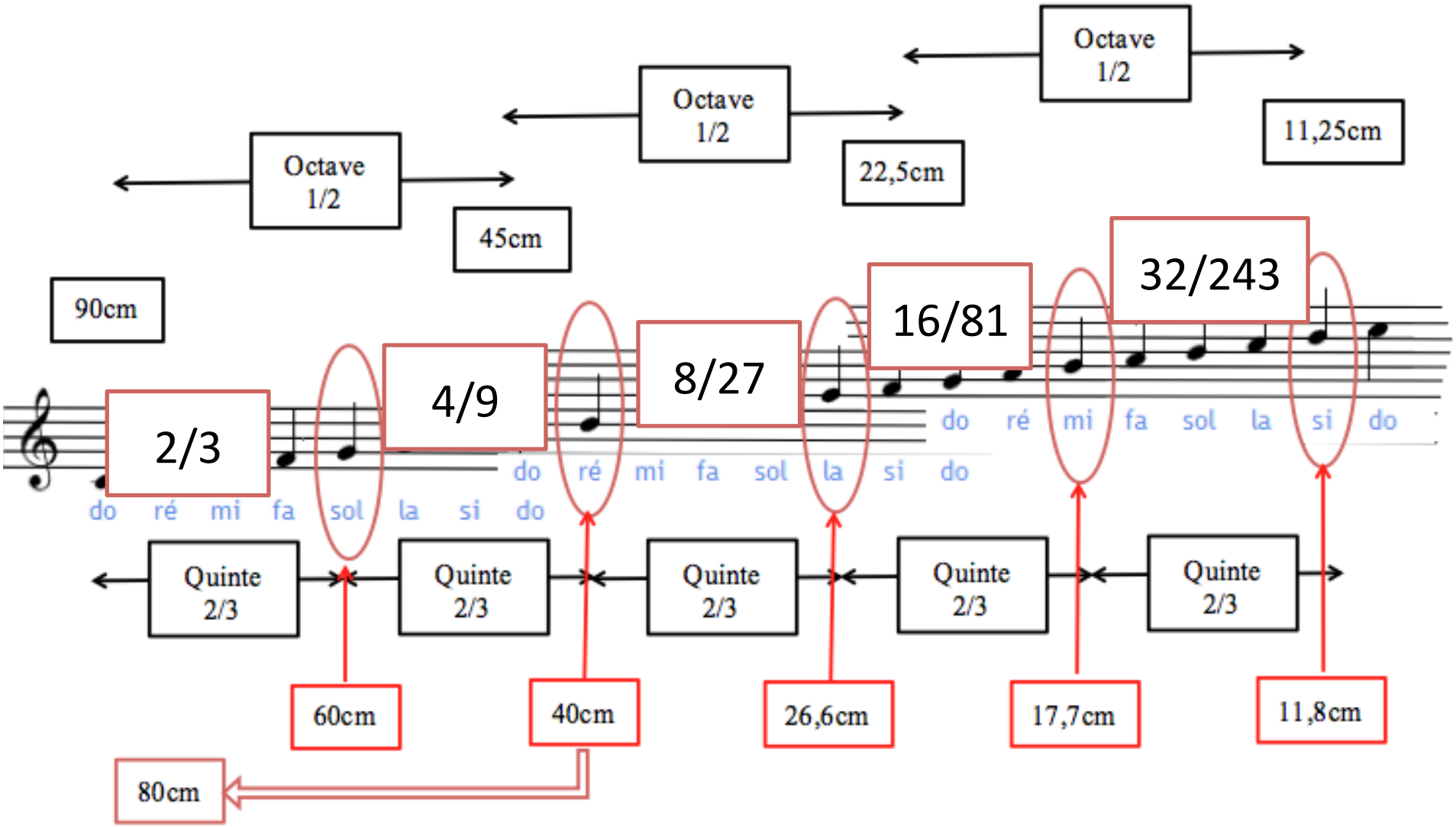
Octave 1/2
Octave 1/2
Octave 1/2
90cm
45cm
22,5cm
11,25cm
2/3
4/9
8/27
16/81
32/243
do ré mi fa sol la si do
do ré mi fa sol la si do
do ré mi fa sol la si do
Quinte 2/3
Quinte 2/3
Quinte 2/3
Quinte 2/3
Quinte 2/3

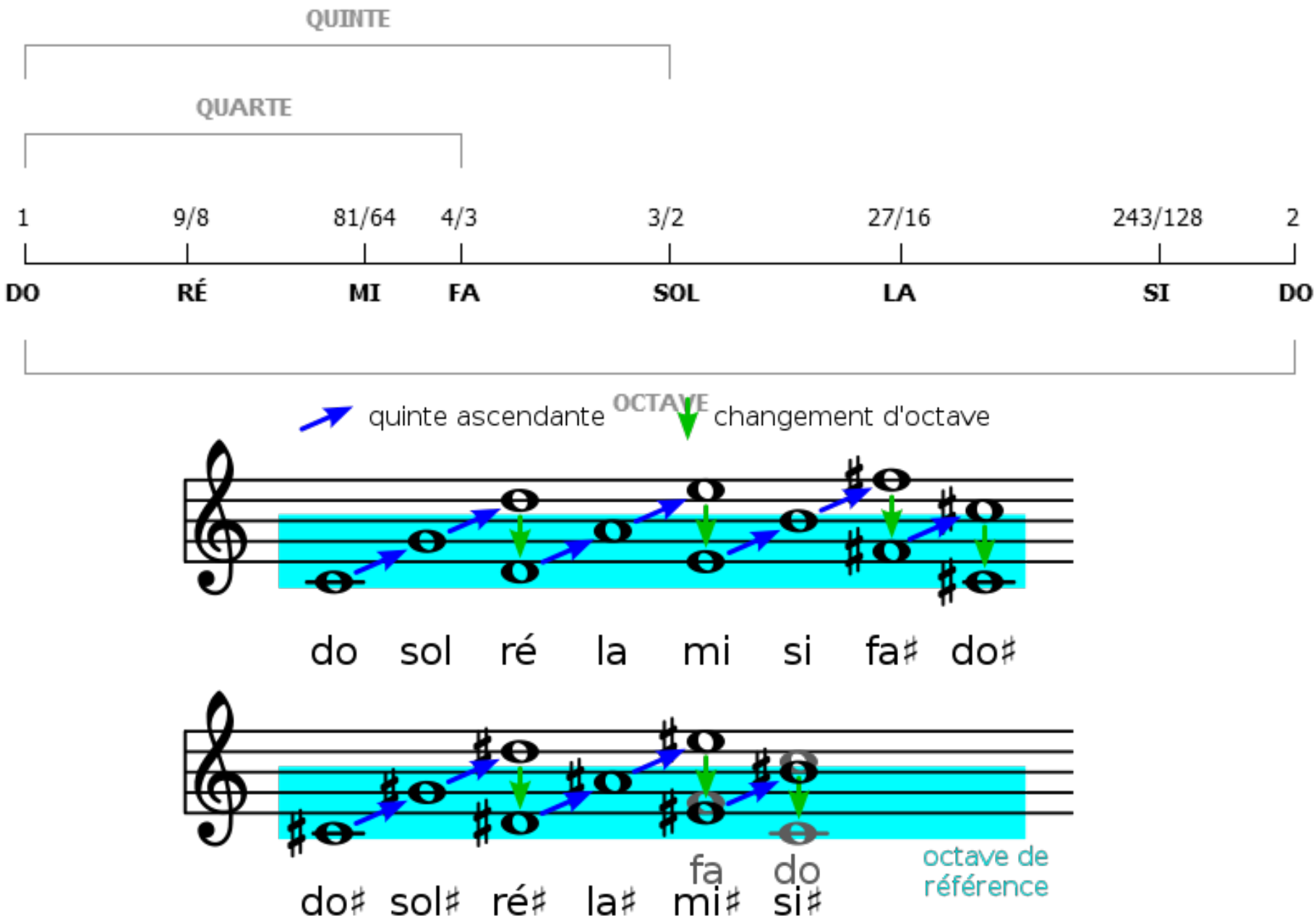

60cm
40cm
26,6cm
17,7cm
11,8cm
80cm

QUINTE
QUARTE
1
9/8
81/64
4/3
3/2
27/16
243/128
2
DO
RÉ
MI
FA
SOL
LA
SI
DO
quinte ascendante
OCTAVE
changement d'octave
do sol ré la mi si fa♯ do♯
do♯ sol♯ ré♯ la♯ mi♯ si♯
fa
do
octave de référence

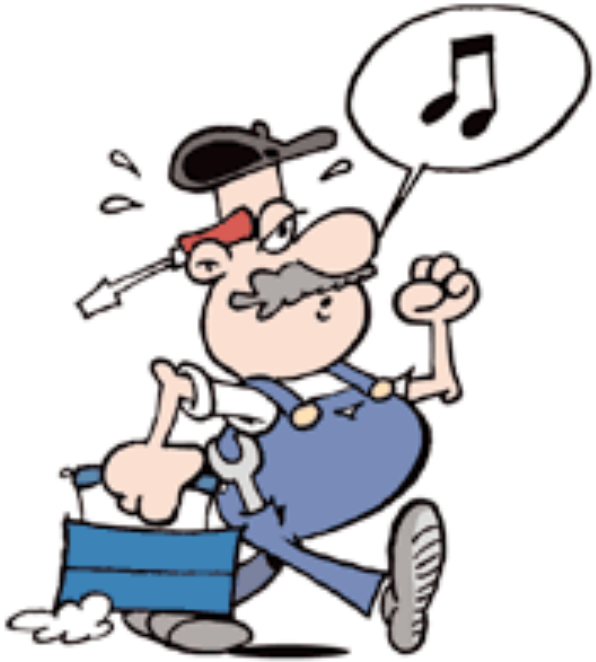

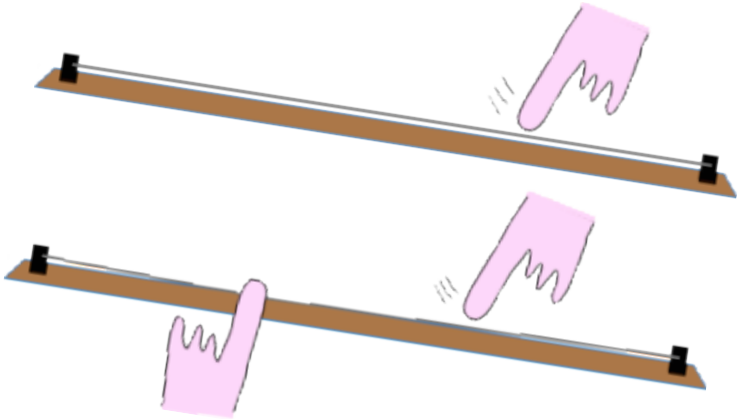

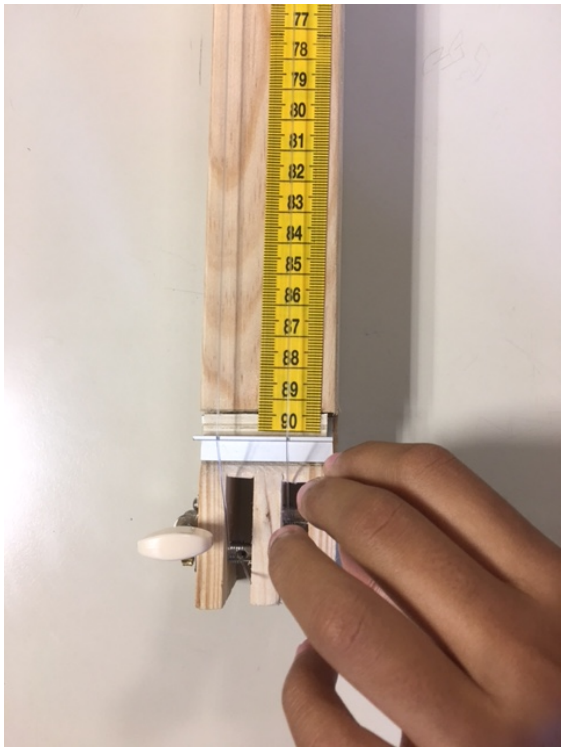

A nous de jouer

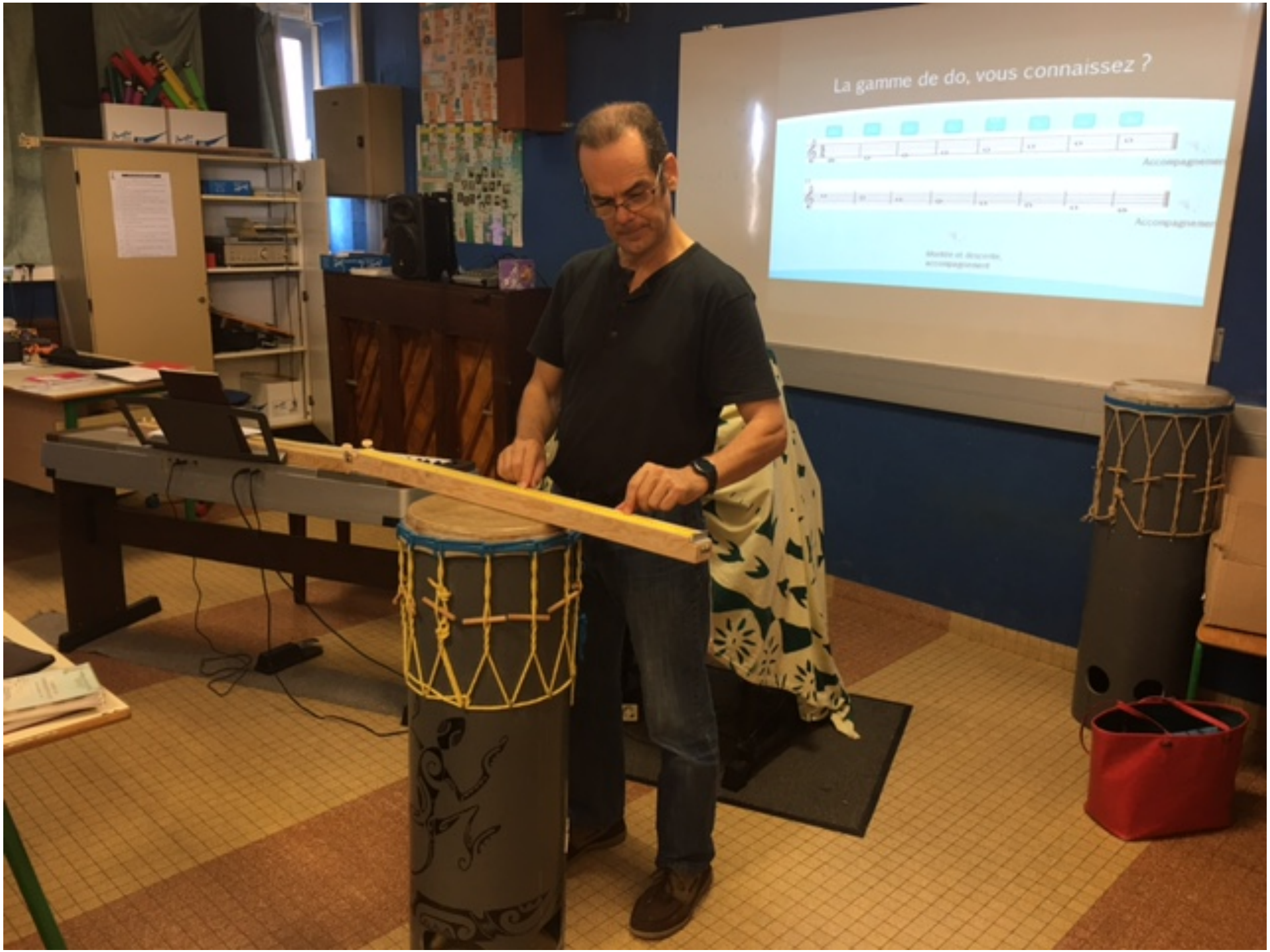

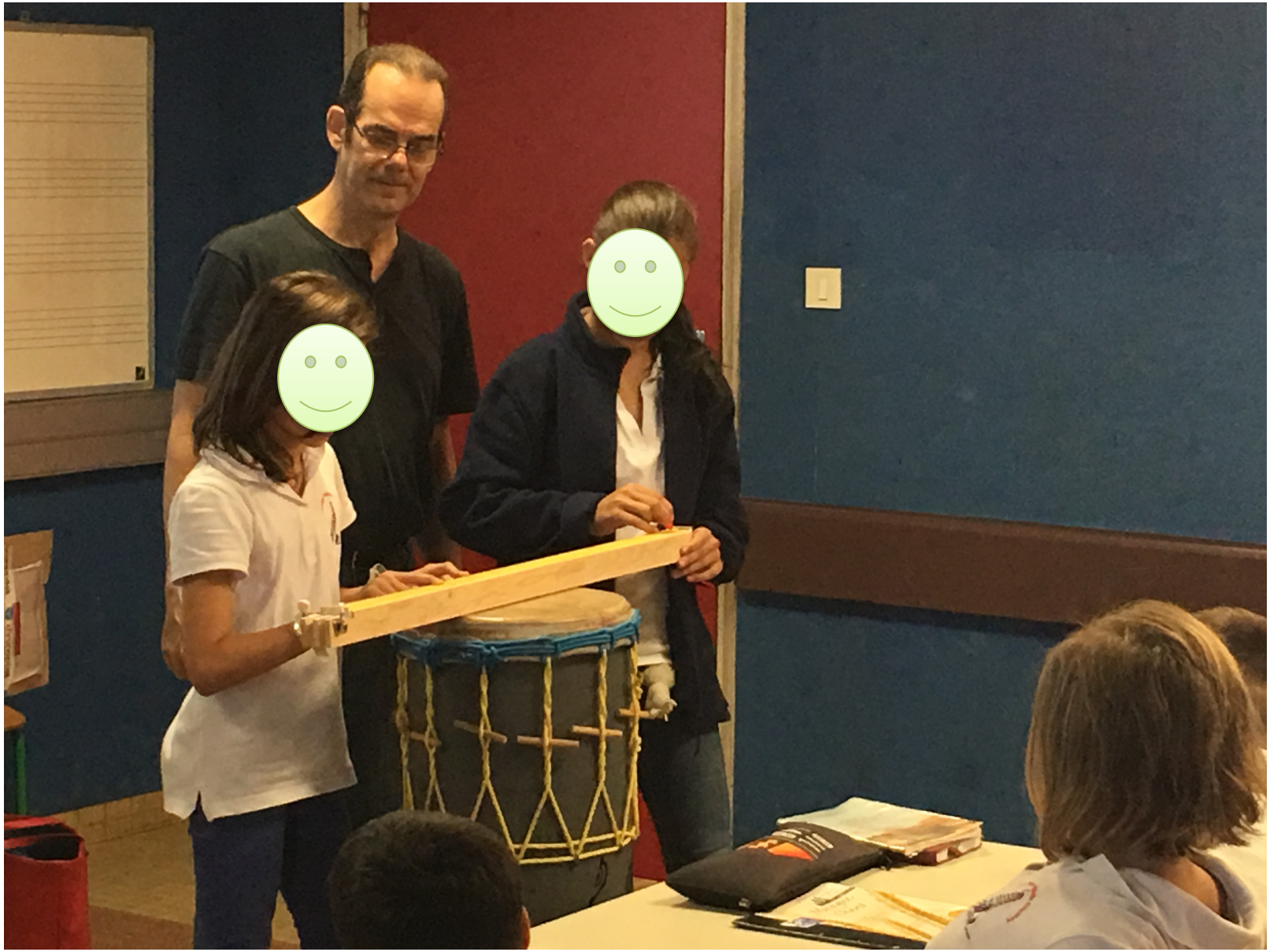

La gamme de do, vous connaissez ?

Recherche des élèves qui entendent et chantent une quinte juste

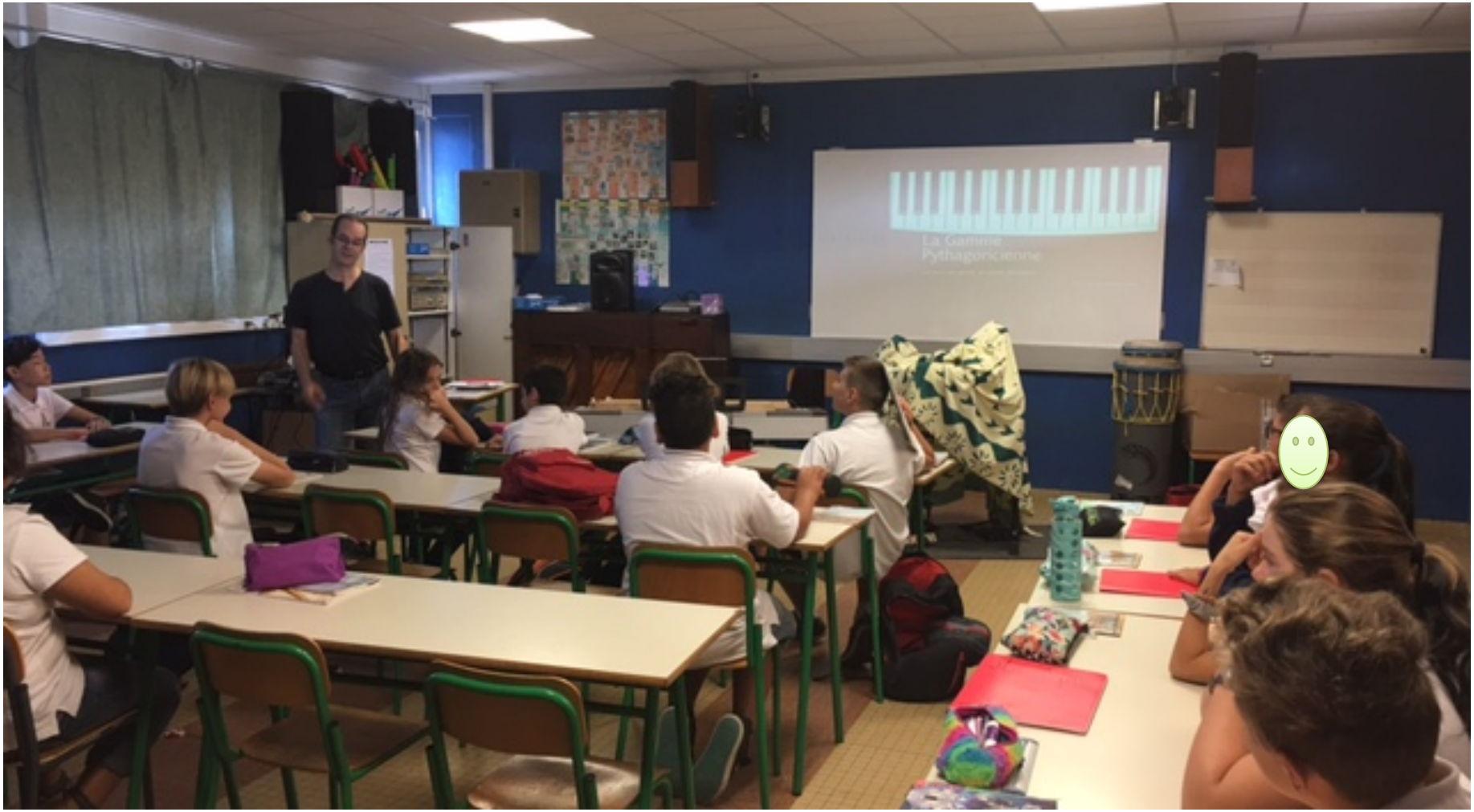

Quelques notions de théorie de la musique: le nom des intervalles entre les notes

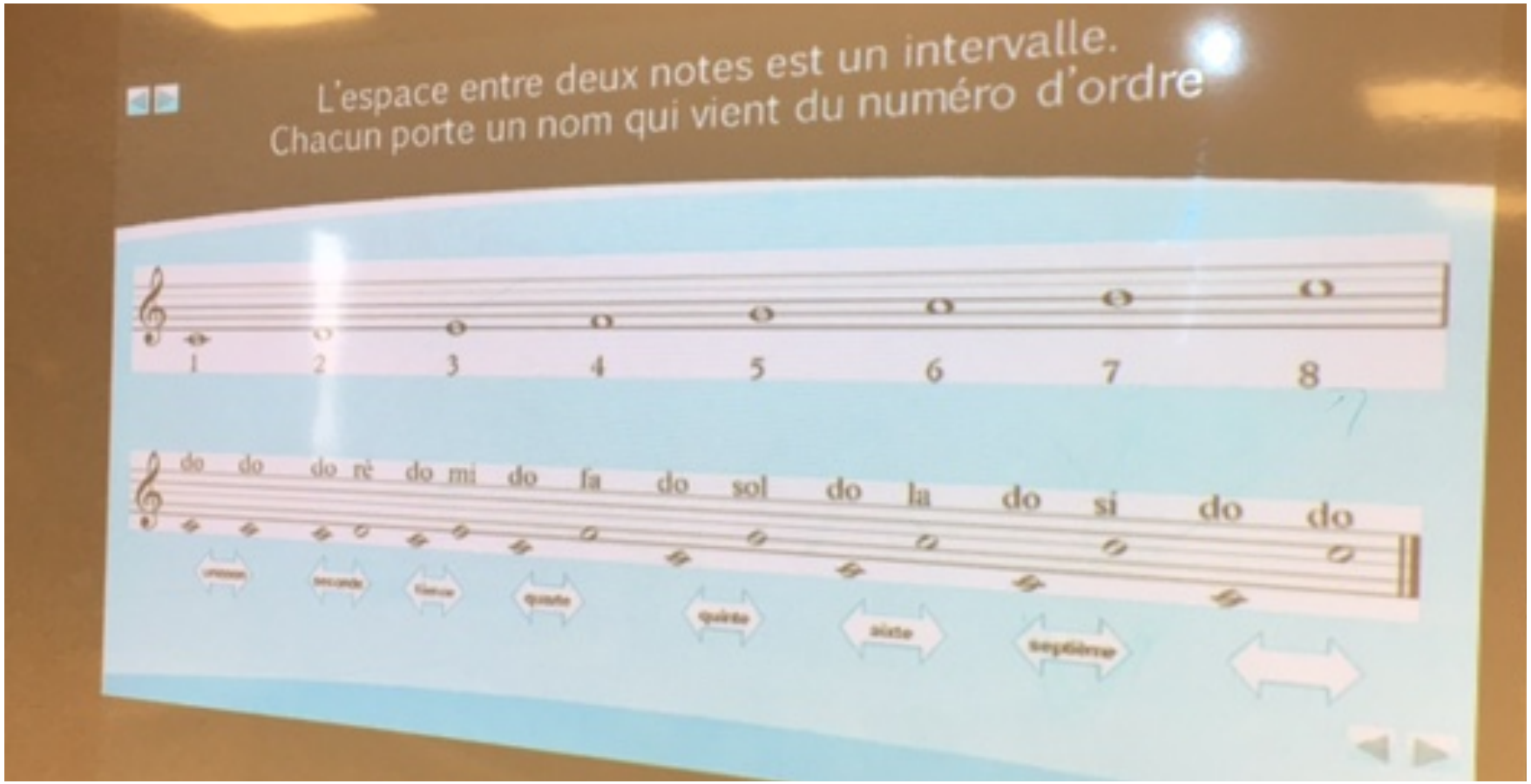

Activité mentale 5ème

Intervalles en musique

1.

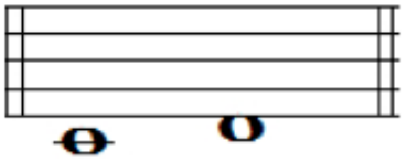

Quel est l'intervalle suivant?

do ré

2.

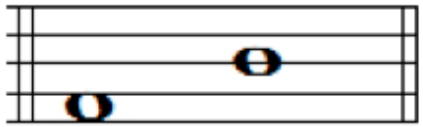

Quel est l'intervalle suivant?

fa si

3.

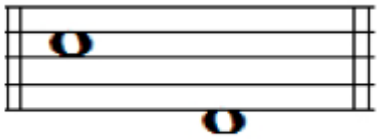

Quel est l'intervalle suivant?

do ré

4.

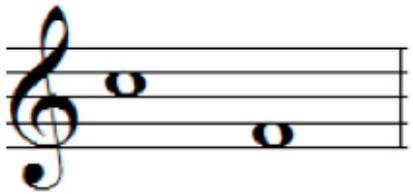

Quel est l'intervalle suivant?

do fa

6. Quelle est la quinte ascendante de do?

7. Quelle est la quarte ascendante de fa?

8. Quelle est la tierce descendante de sol?

9. Quelle est la seconde ascendante de ré?

Classe dédoublée
Heures d’AP

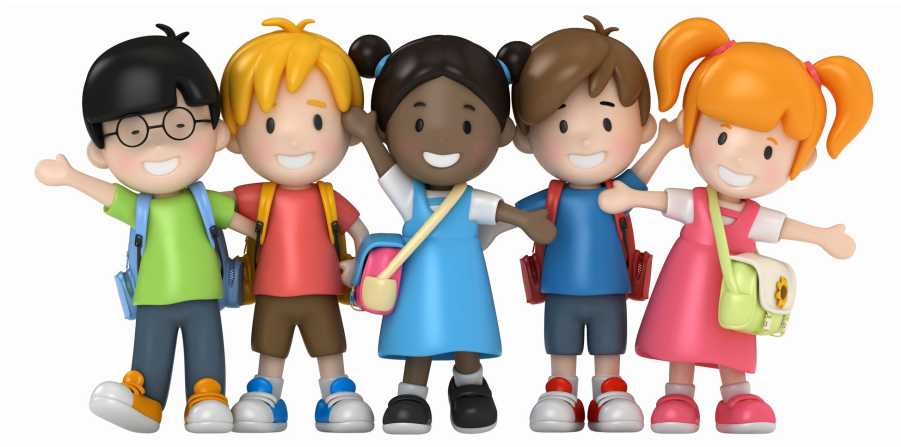

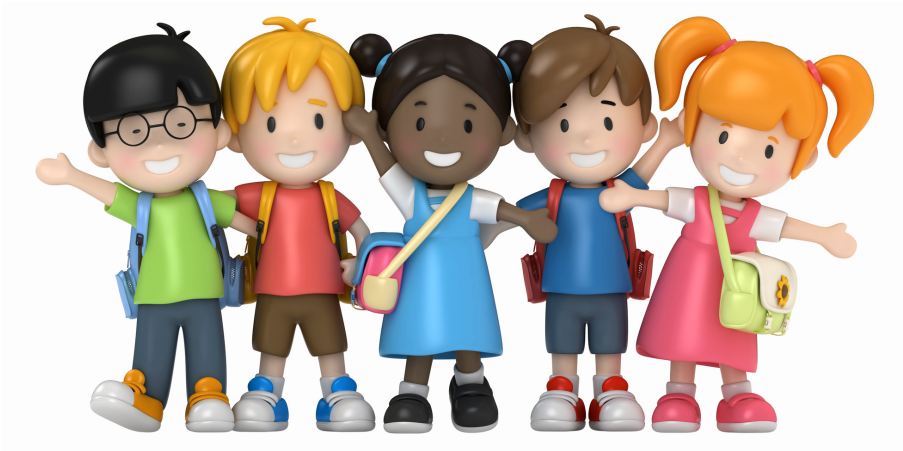

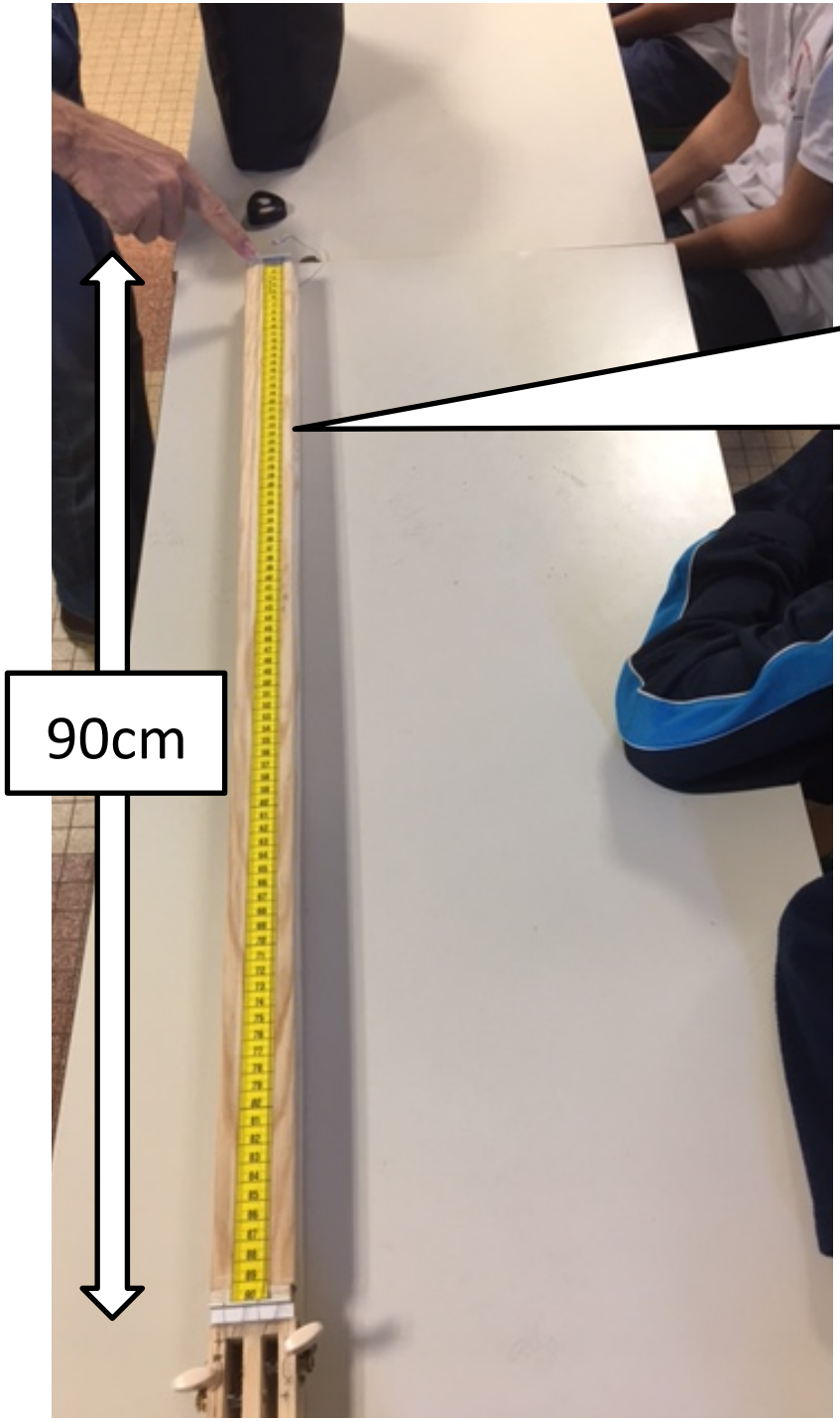

Les deux cordes sont accordées avec les clés par le prof. Elle jouent un do grave.

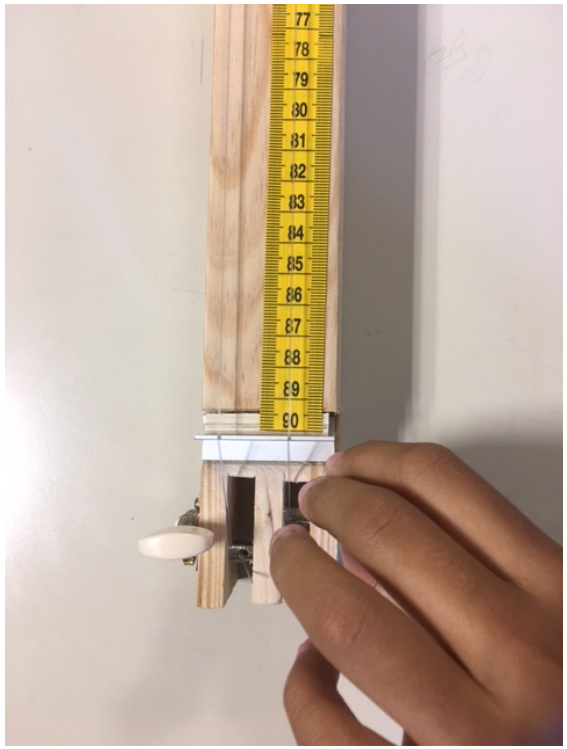

C’est la note étalon.

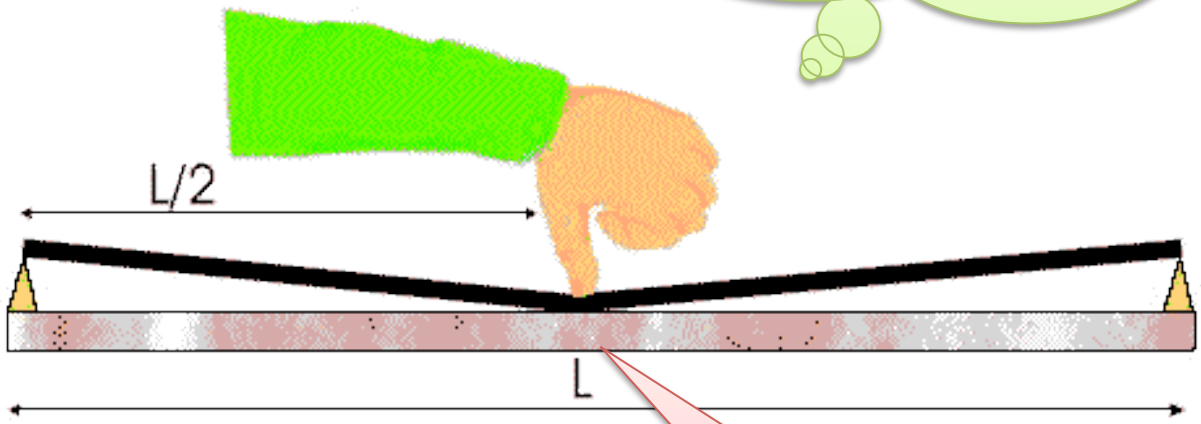

Recherche du **do aigu**
(l'octave du do grave)
par tâtonnement.

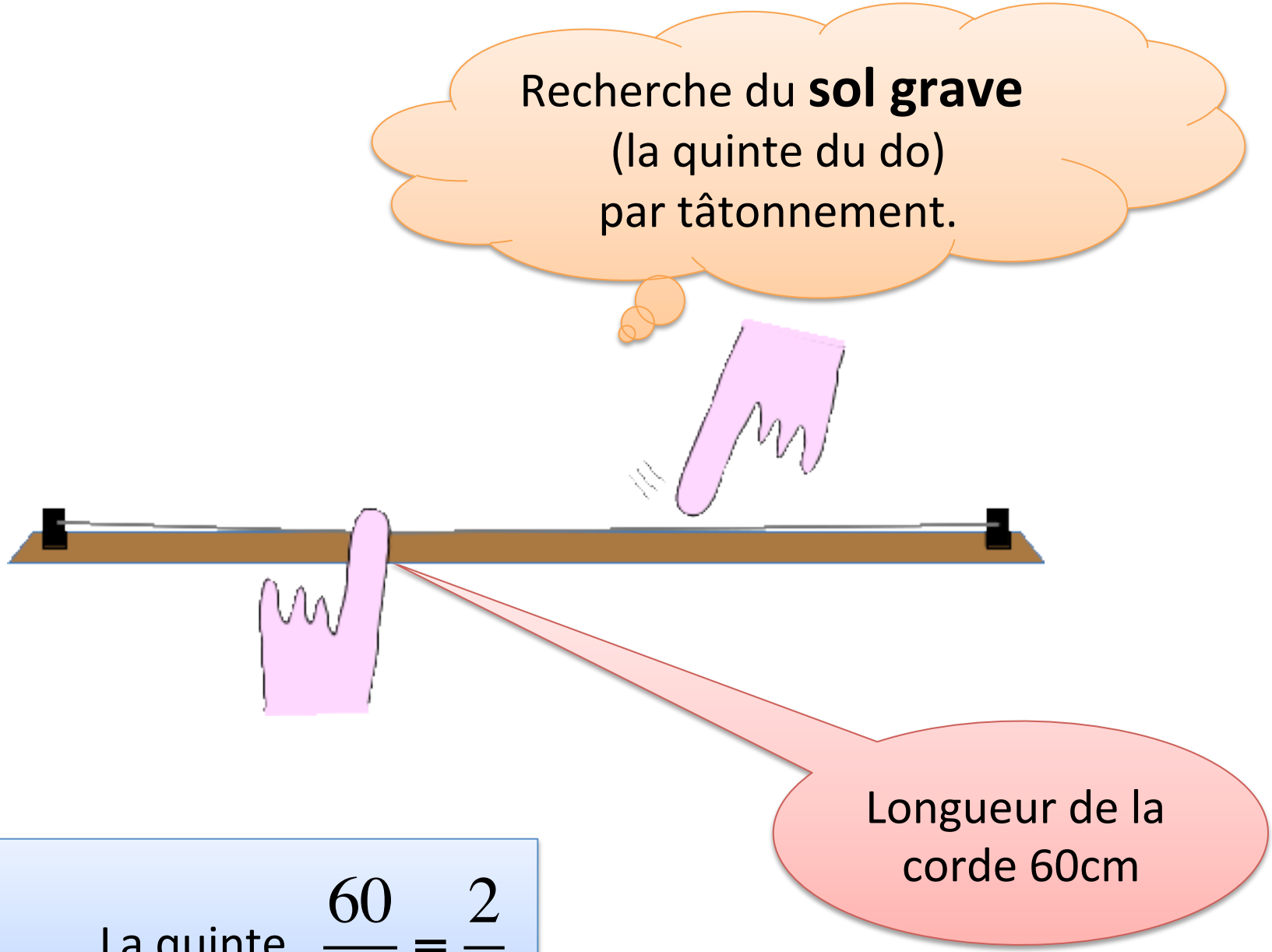

Longueur de la
corde 45cm

L'octave 1/2

La quinte $\frac{60}{90} = \frac{2}{3}$

Recherche du **ré aigu**
par tâtonnement
ou par le calcul : la quinte du sol

?

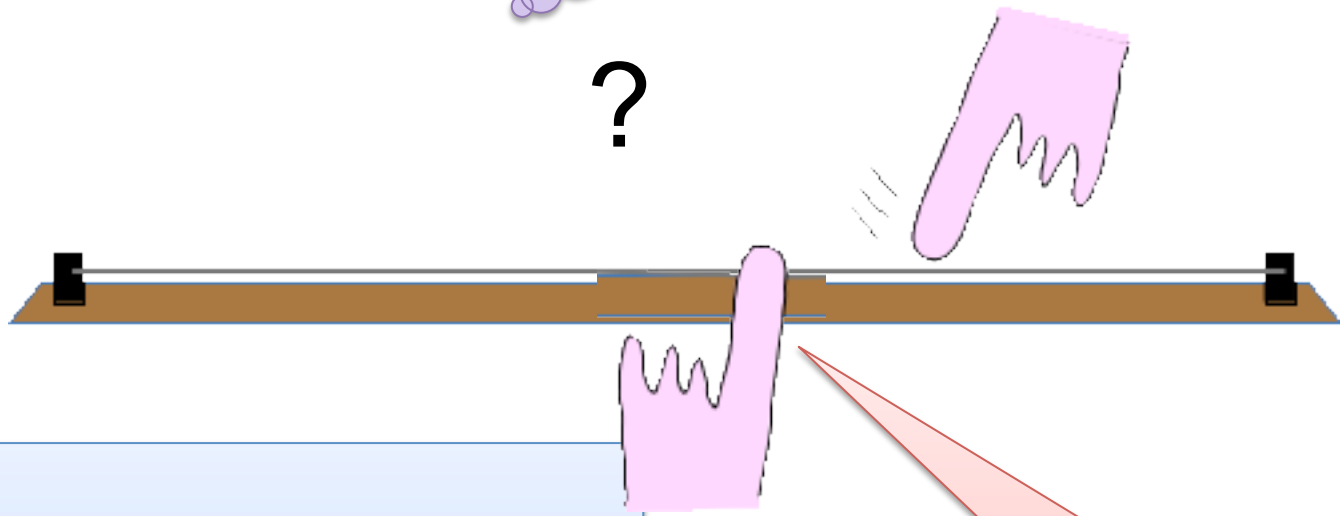

La quinte de la quinte

$$\frac{40}{90} \qquad \frac{2}{3} \times \frac{2}{3} = \frac{4}{9}$$

Longueur de la corde 40cm

Changeons de technique (2)

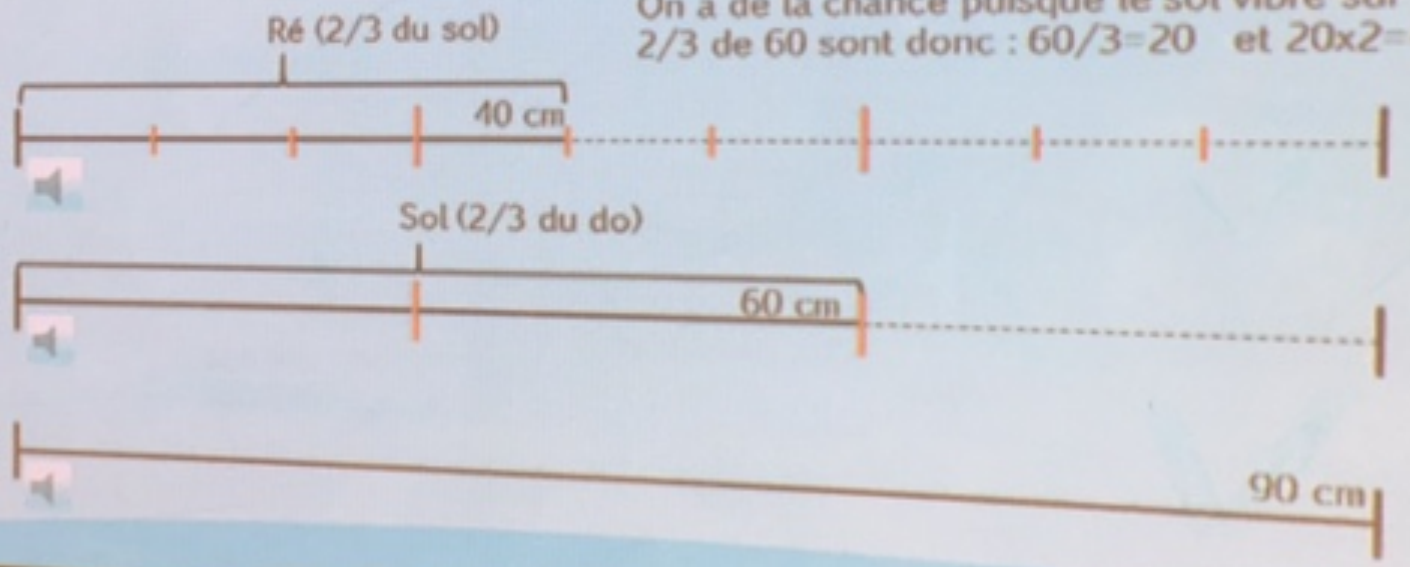

Avant de calculer, regardons sur le monocorde où doit se situer ce ré. Comme c'est la quinte du sol, il utilise les 2/3 de la longueur du sol,

On a de la chance puisque le sol vibre sur 60 cm. Les 2/3 de 60 sont donc : 60/3=20 et 20x2=40.

octave = $\frac{45}{90}$ ~~entre 46~~

Do grave = 45cm
Do aigu = 90cm

~~Do~~

Sol : $\frac{60\,cm}{90\,cm}$

Do

60 sur 90, c'est comme si j'avais coupé ma corde en 3 et que j'en utilise 2 partie

$\frac{2}{3}$

---

ré grave = 80 cm ~~5x14~~ ou $\frac{8}{9}$ ou $\frac{4}{9}$
Ré aigu = 45 cm
~~80~~ 80x 48.

$$\frac{8}{9} \times \frac{2}{3} = \frac{16}{27}$$

$$\frac{16}{27} \times 90 = \frac{\cancel{4}\times\cancel{4}\times10}{\cancel{9}\times3}$$

$$= \frac{\cancel{40}\,160}{3}$$

$$\approx 53$$

160	3
-15	53
010	
-9	
01	

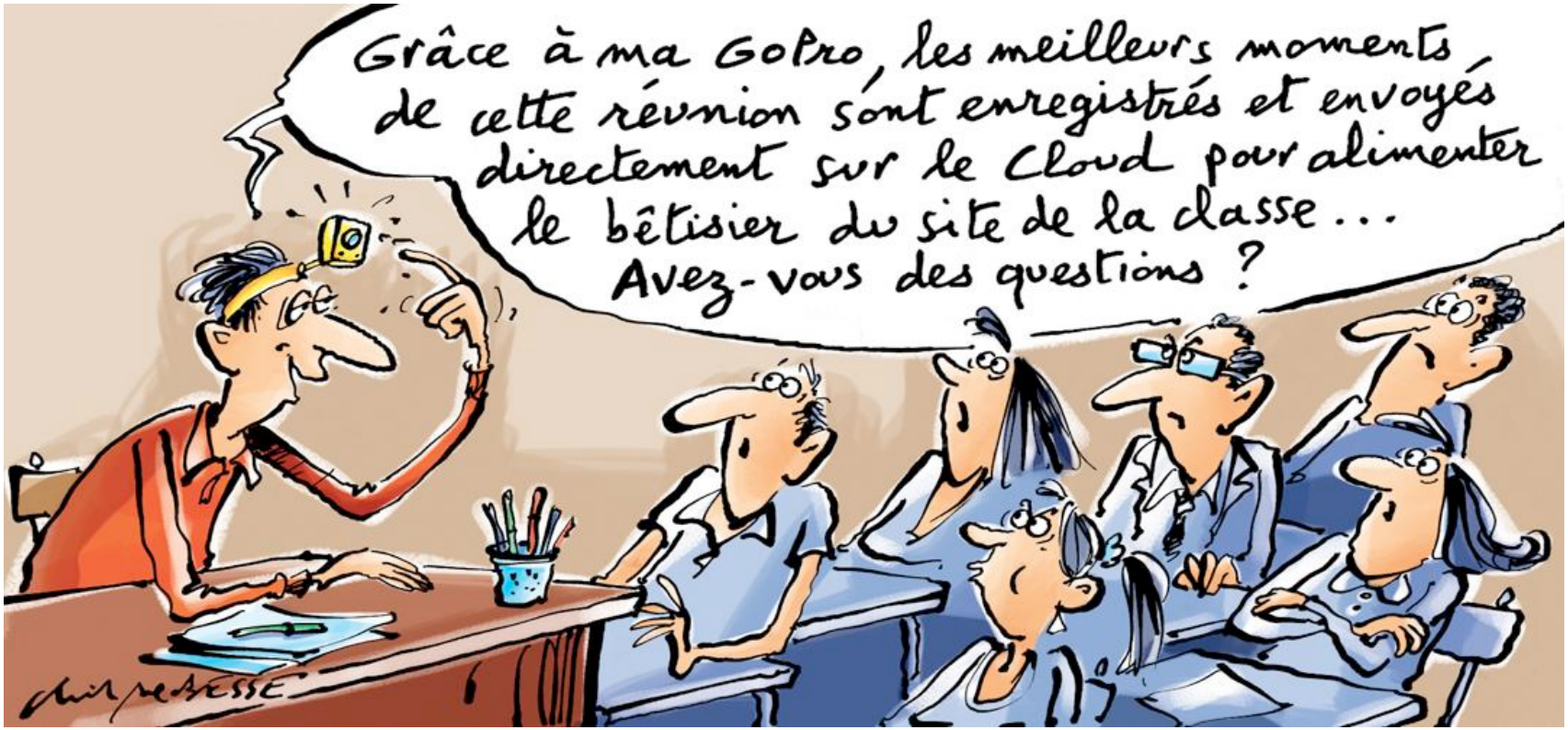
Grâce à ma GoPro, les meilleurs moments de cette réunion sont enregistrés et envoyés directement sur le Cloud pour alimenter le bêtisier du site de la classe...
Avez-vous des questions ?